2	Dessin des pièces de la serre Documents élèves: Nom: …..... Prénom: ….....	Niveau : 3ème ….. Thème: serre

Compléter la fiche

A partir des consignes, compléter les informations manquantes (cases grisées)

1)

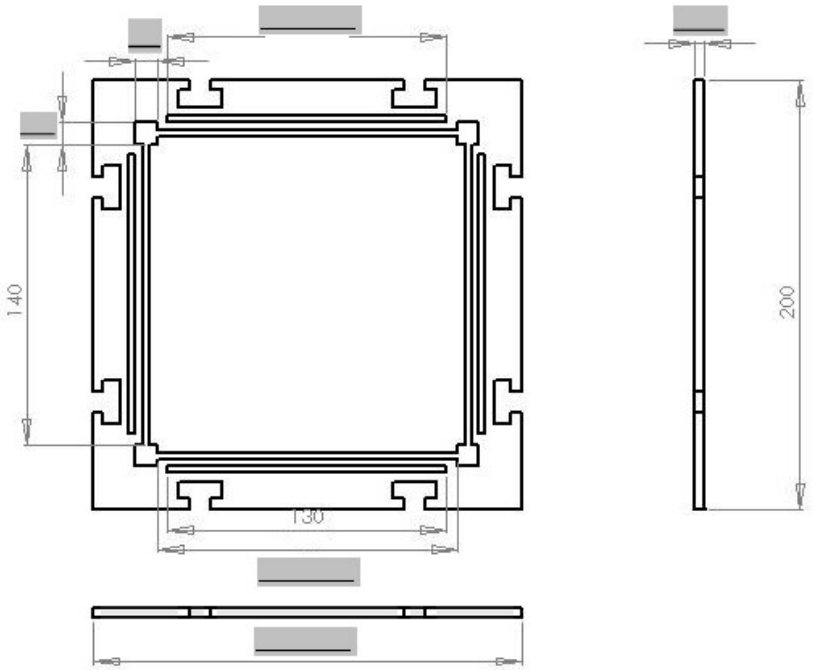

Le plateau de la serre

Quelle est l'épaisseur de la pièce:
…....

Quelle est la profondeur utilisée pour les rainures?
…....

A quoi servent les rainures qui ont une longueur de 130?
…....

…....

…....

2) le poteau avant gauche

Quelles sont les dimensions de la pièce brute: ....

3)

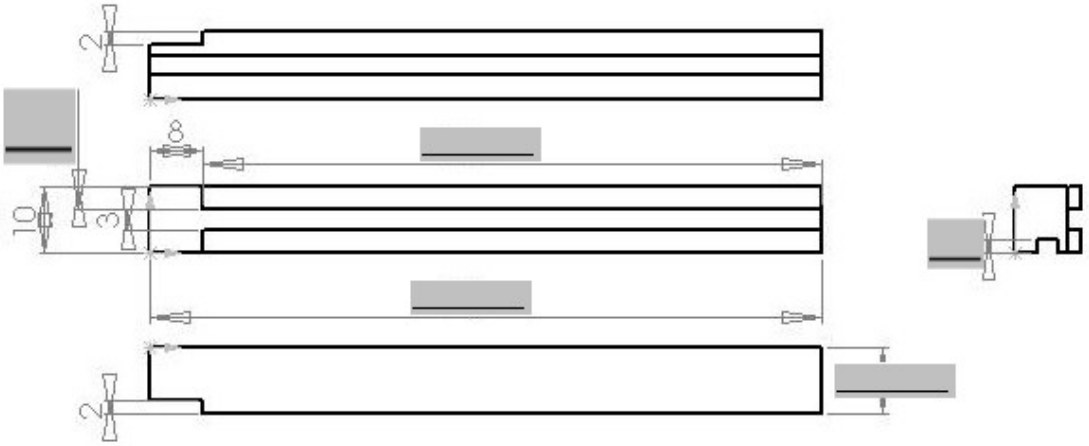

le poteau avant droite

4)

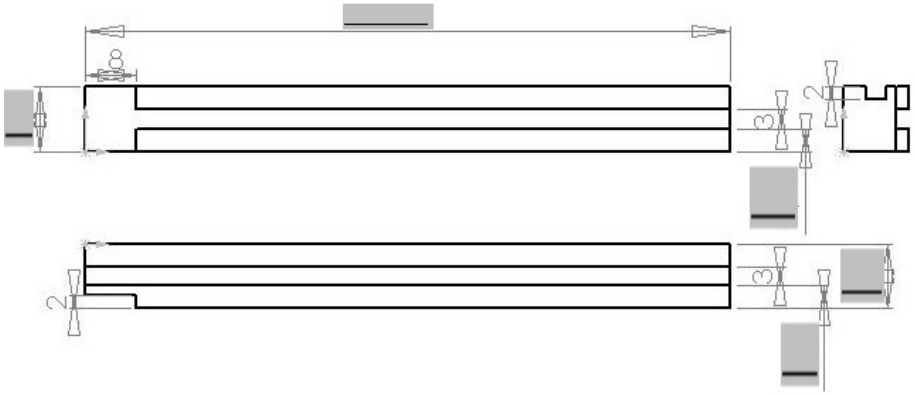

le poteau arrière gauche

5) le poteau arrière droite: Quelles sont les dimensions de la pièce brute:
.....

6) la poutre: Quelles sont les dimensions de la pièce brute:
.....

7)

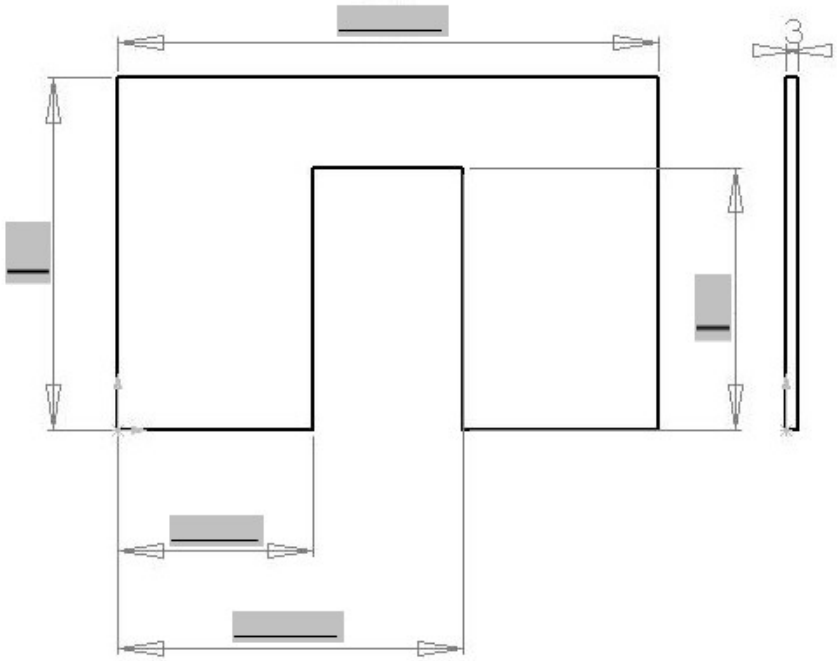

la face avant

8) la face arrière
9)

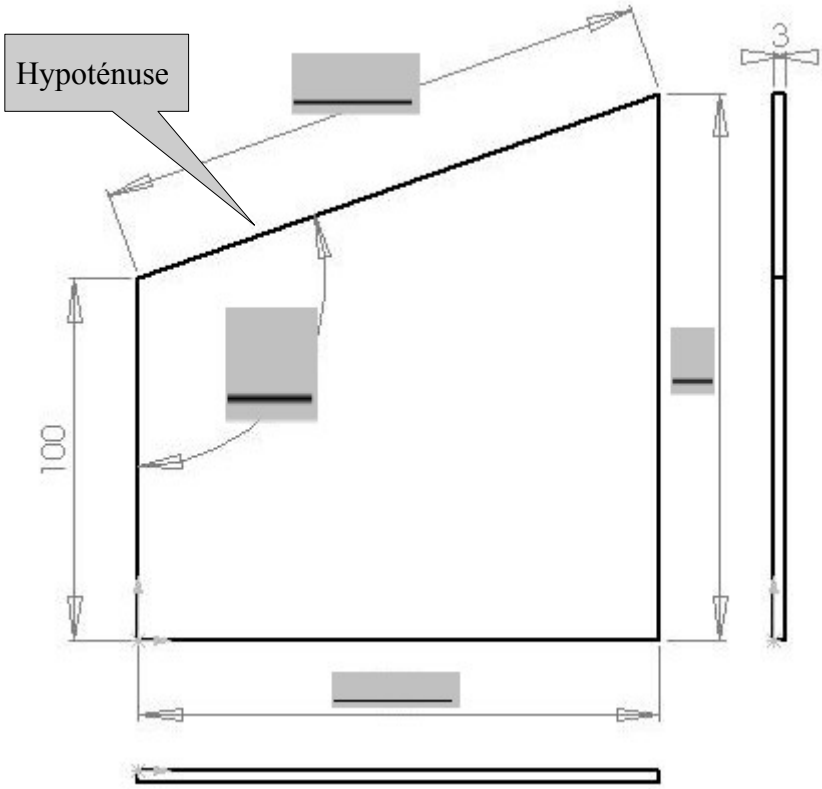

les côtés

Réaliser le calcul de l'hypoténuse

.....

.....

.....

.....

.....

.....